LA TRIGONOMETRIE (Calculs)						B	A	R	E1	E2	E3	N/3
T	**G**	**1**	**2**	**2**	Calculer une longueur à l'aide de cos, sin ou tan							
T	**G**	**1**	**2**	**3**	Faire des calculs dans une situation plus complexe							

Calcule les longueurs (manquantes) des triangles en utilisant les formules trigonométriques.

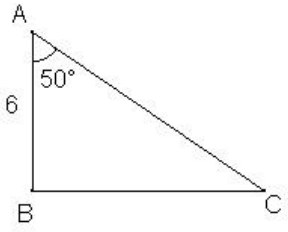	
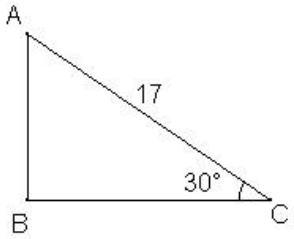	
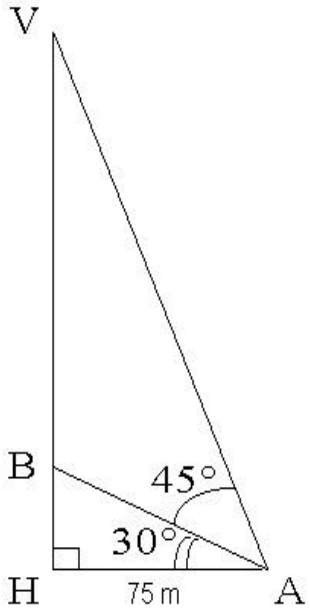	Calcule BV.